Mystery Money Grid (Australian Coins)

Can you work out what the missing coins are?

	$ 0.50	$ 0.45	$ 0.40	$ 0.50	$ 0.40	$ 0.40
$ 0.40	10	5	5			5
$ 0.45	10	10			5	5
$ 0.40		5	10	5		10
$ 0.45	10	5			5	5
$ 0.45			5	10	10	5
$ 0.50	10	10		10		10

interactiveResources
www.interactive-resources.co.uk