Mystery Money Grid (Australian Coins)

Can you work out what the missing coins are?

	$ 0.45	$ 0.40	$ 0.60	$ 0.50	$ 0.45	$ 0.50
$ 0.45	5	5	10	10		
$ 0.55		10		10	5	10
$ 0.50	10	5		10		10
$ 0.45	5	10		5	10	
$ 0.50	10	5			10	10
$ 0.45		5	10		10	5

interactiveResources
www.interactive-resources.co.uk