Mystery Money Grid (Australian Coins)

Can you work out what the missing coins are?

	$ 0.50	$ 0.35	$ 0.50	$ 0.45	$ 0.45	$ 0.45
$ 0.50	10		10		10	5
$ 0.45		5	10		5	10
$ 0.50	10	10	5	10		
$ 0.45	5		10	10	10	
$ 0.30	5	5	5			5
$ 0.50	10	5	10			10

interactiveResources
www.interactive-resources.co.uk