Mystery Money Grid (Australian Coins)

Can you work out what the missing coins are?

	$ 0.80	$ 0.70	$ 0.75	$ 0.55	$ 1.10	$ 0.55
$ 0.50	5	5	10			5
$ 0.85			10	5	20	20
$ 0.65	10	10	5			10
$ 0.90	20		20	20	20	
$ 0.90	20		10	10		10
$ 0.65	5	20	20		10	

interactiveResources
www.interactive-resources.co.uk