Mystery Money Grid (US Coins)

Can you work out what the missing coins are?

	$ 0.18	$ 0.26	$ 0.18	$ 0.14	$ 0.22	$ 0.26
$ 0.22	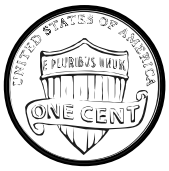	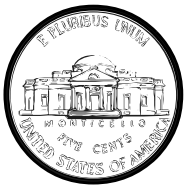		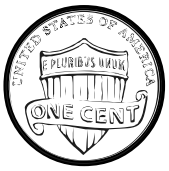	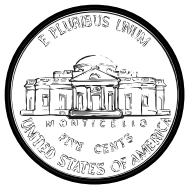	
$ 0.22	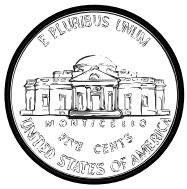		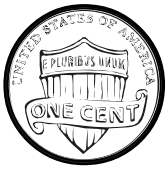	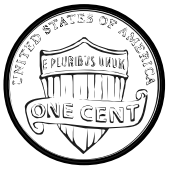		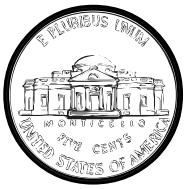
$ 0.26	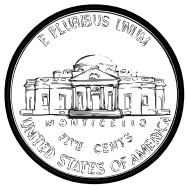	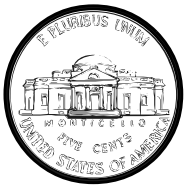	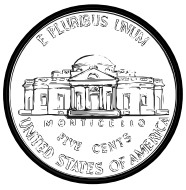		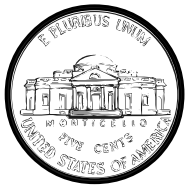	
$ 0.18		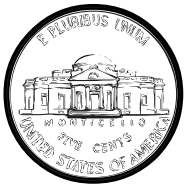	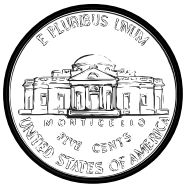		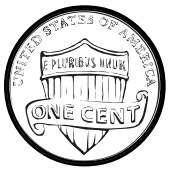	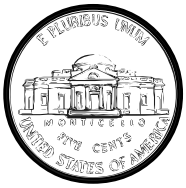
$ 0.14			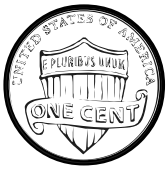	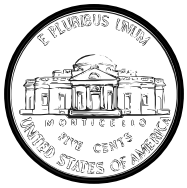	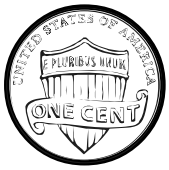	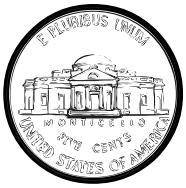
$ 0.22	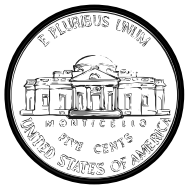		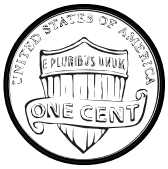		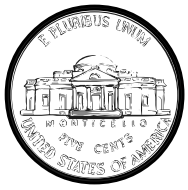	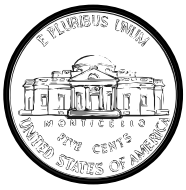

interactiveResources
www.interactive-resources.co.uk