Mystery Money Grid (US Coins)

Can you work out what the missing coins are?

	$ 0.28	$ 0.32	$ 0.23	$ 0.41	$ 0.32	$ 0.31
$ 0.31		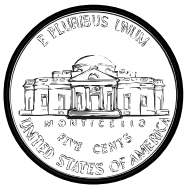	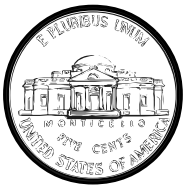	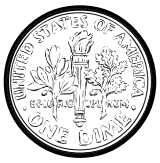		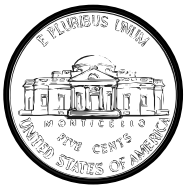
$ 0.37	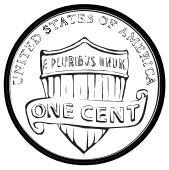	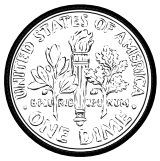	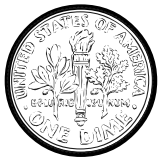			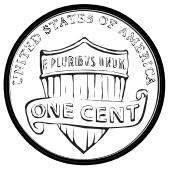
$ 0.19		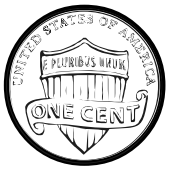		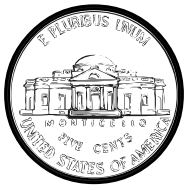	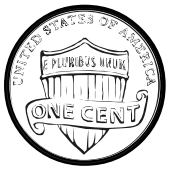	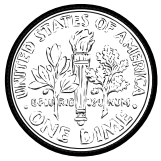
$ 0.27		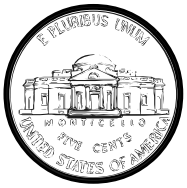		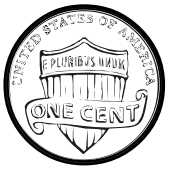	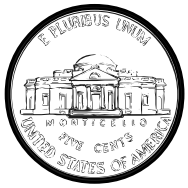	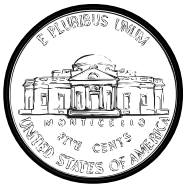
$ 0.36	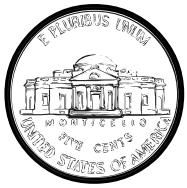			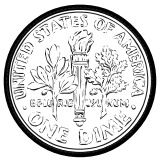	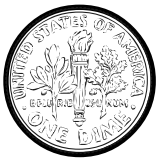	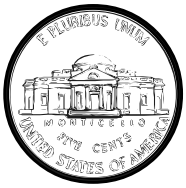
$ 0.37			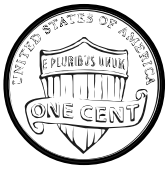	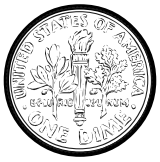	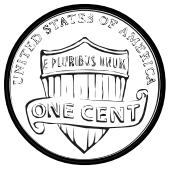	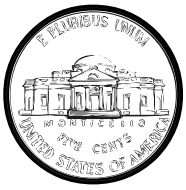

interactiveResources
www.interactive-resources.co.uk