Mystery Money Grid (Euro)

Can you work out what the missing coins are?

	€ 0.25	€ 0.21	€ 0.30	€ 0.26	€ 0.21	€ 0.42
€ 0.33	5 EURO CENT	1 EURO CENT	5 EURO CENT	2 EURO CENT		
€ 0.44		10 EURO CENT	2 EURO CENT	10 EURO CENT		10 EURO CENT
€ 0.11	1 EURO CENT		1 EURO CENT	1 EURO CENT		5 EURO CENT
€ 0.21	5 EURO CENT	1 EURO CENT		1 EURO CENT	2 EURO CENT	
€ 0.29		5 EURO CENT	10 EURO CENT	2 EURO CENT		5 EURO CENT
€ 0.27		2 EURO CENT	10 EURO CENT		1 EURO CENT	2 EURO CENT

interactiveResources
www.interactive-resources.co.uk

Mystery Money Grid (Euro)

Can you work out what the missing coins are?

	€ 0.25	€ 0.21	€ 0.30	€ 0.26	€ 0.21	€ 0.42
€ 0.33	5 EURO CENT	1 EURO CENT	5 EURO CENT	2 EURO CENT	10 EURO CENT	10 EURO CENT
€ 0.44	10 EURO CENT	10 EURO CENT	2 EURO CENT	10 EURO CENT	2 EURO CENT	10 EURO CENT
€ 0.11	1 EURO CENT	2 EURO CENT	1 EURO CENT	1 EURO CENT	1 EURO CENT	5 EURO CENT
€ 0.21	5 EURO CENT	1 EURO CENT	2 EURO CENT	1 EURO CENT	2 EURO CENT	10 EURO CENT
€ 0.29	2 EURO CENT	5 EURO CENT	10 EURO CENT	2 EURO CENT	5 EURO CENT	5 EURO CENT
€ 0.27	2 EURO CENT	2 EURO CENT	10 EURO CENT	10 EURO CENT	1 EURO CENT	2 EURO CENT

interactiveResources
www.interactive-resources.co.uk