Mystery Money Grid (Euro)

Can you work out what the missing coins are?

	€ 0.16	€ 0.12	€ 0.16	€ 0.10	€ 0.23	€ 0.13
€ 0.16	1	1	2	2		
€ 0.19	2	5		1	5	
€ 0.21		2	5	2		2
€ 0.08	1	1		1	1	
€ 0.12	5		1		2	1
€ 0.14	2	2			5	2

interactiveResources
www.interactive-resources.co.uk

Mystery Money Grid (Euro)

Can you work out what the missing coins are?

	€ 0.16	€ 0.12	€ 0.16	€ 0.10	€ 0.23	€ 0.13
€ 0.16	1	1	2	2	5	5
€ 0.19	2	5	5	1	5	1
€ 0.21	5	2	5	2	5	2
€ 0.08	1	1	2	1	1	2
€ 0.12	5	1	1	2	2	1
€ 0.14	2	2	1	2	5	2

interactiveResources
www.interactive-resources.co.uk