Mystery Money Grid (Euro)

Can you work out what the missing coins are?

	€ 0.17	€ 0.14	€ 0.08	€ 0.20	€ 0.17	€ 0.15
€ 0.19	2	1			5	5
€ 0.23		5	2	5	5	
€ 0.08		1	1	2		1
€ 0.17	5		1	2	2	
€ 0.16	2	1		5	1	
€ 0.08		1	1		2	1

interactiveResources
www.interactive-resources.co.uk

Mystery Money Grid (Euro)

Can you work out what the missing coins are?

	€ 0.17	€ 0.14	€ 0.08	€ 0.20	€ 0.17	€ 0.15
€ 0.19	2	1	1	5	5	5
€ 0.23	5	5	2	5	5	1
€ 0.08	1	1	1	2	2	1
€ 0.17	5	5	1	2	2	2
€ 0.16	2	1	2	5	1	5
€ 0.08	2	1	1	1	2	1

interactiveResources
www.interactive-resources.co.uk